ВЕСЁЛЫЕ ЦИФРЫ

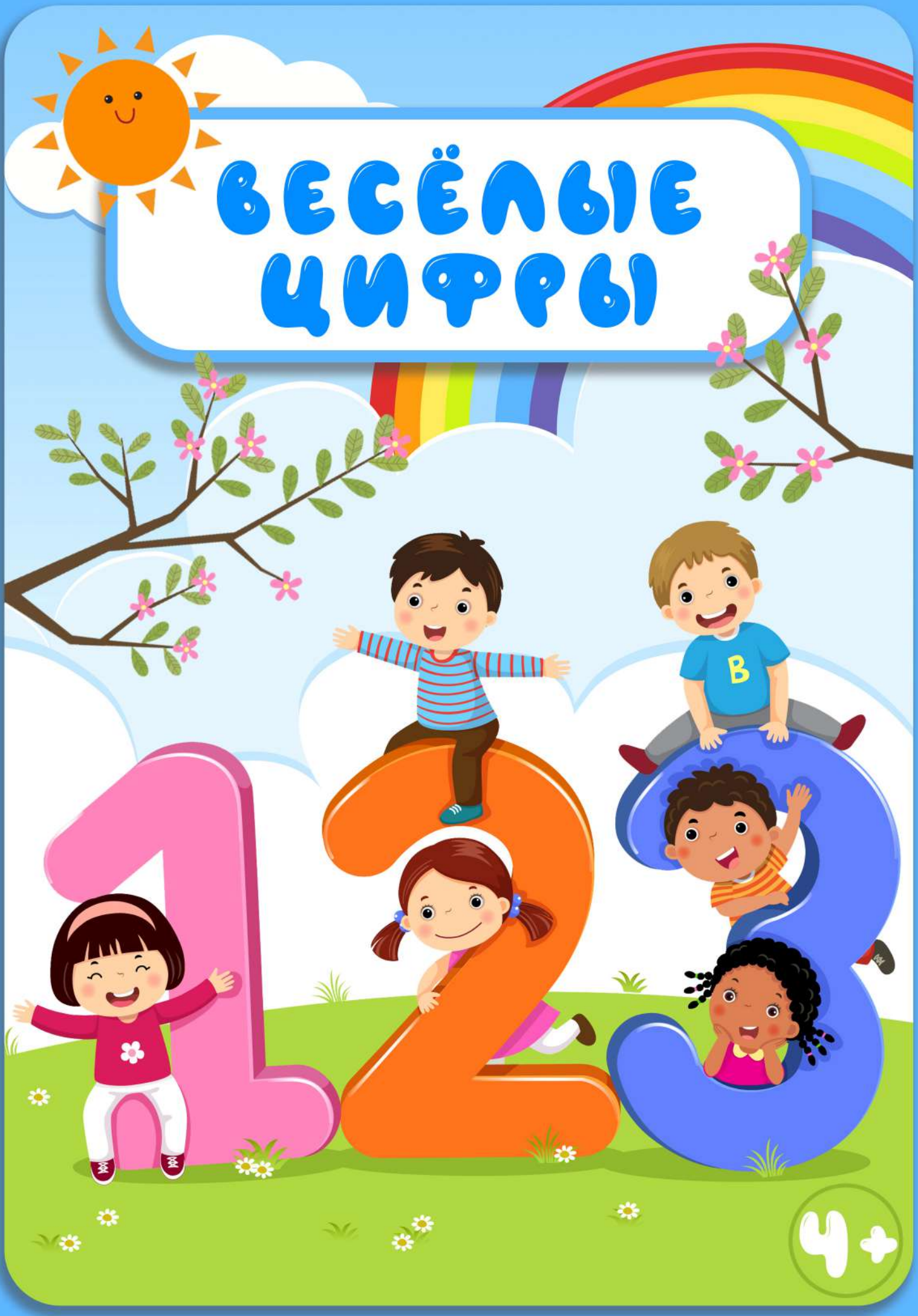

НОЛЬ

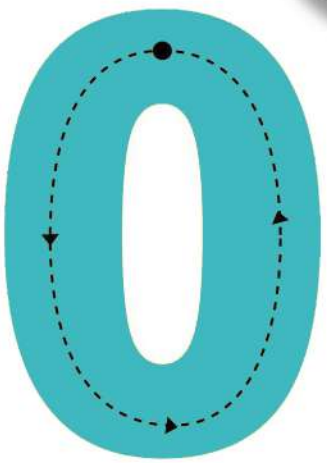

Цифра вроде буквы О-
Это ноль, иль ничего.
Круглый ноль, такой хорошенький,
Но не значит ничегошеньки.

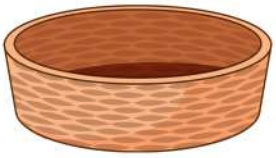

Ни одного

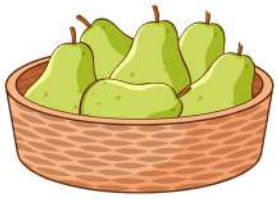

Много

Напиши цифру 0

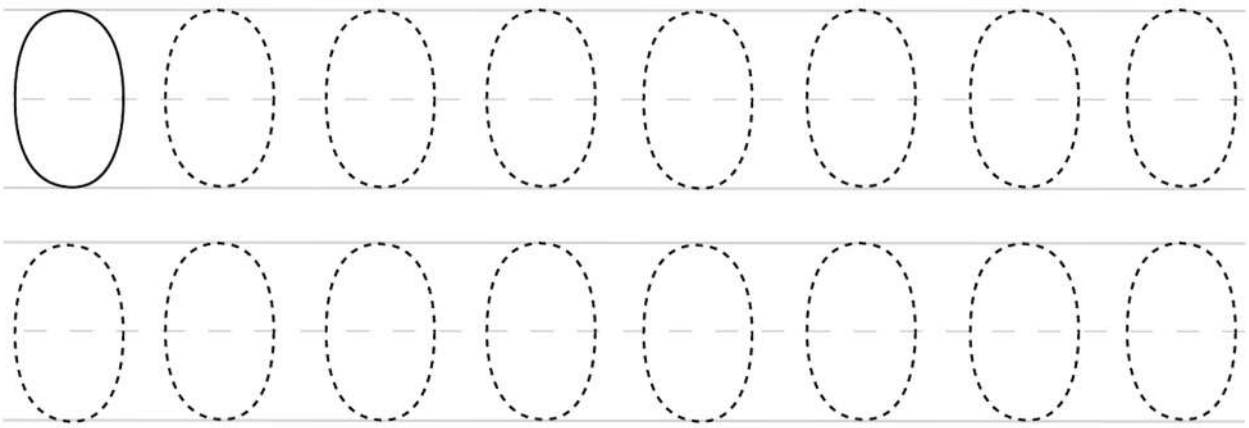

Найди пингвинов без шапки

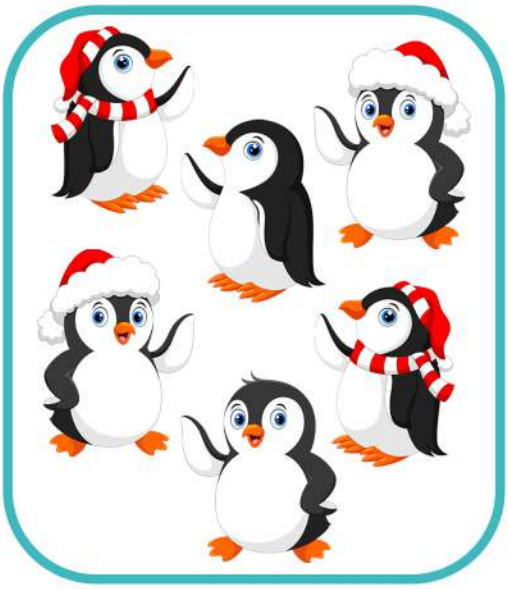

Помоги Нине положить яблоко в корзину.

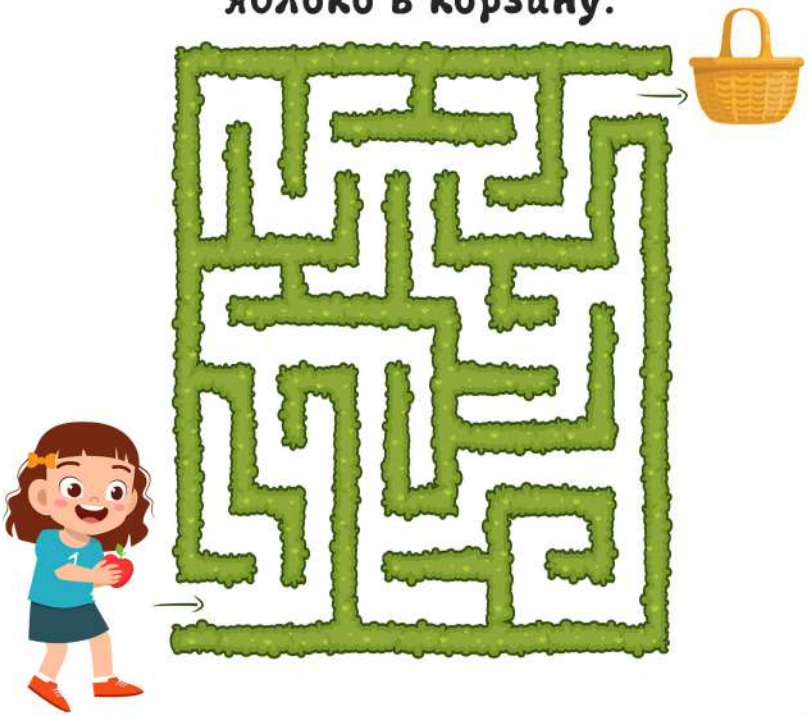

ОДИН

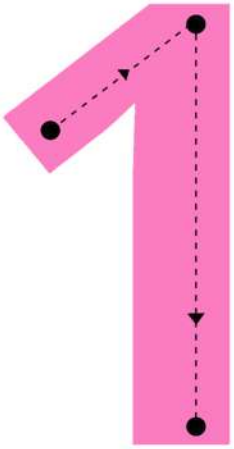

Вот один иль
единица,
Очень тонкая,
как спица.

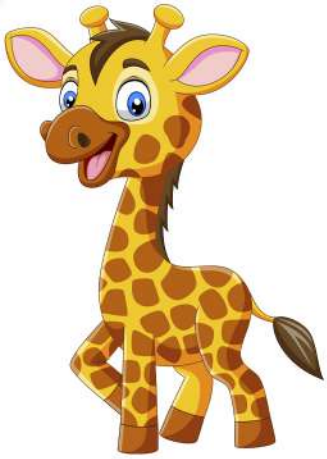

Напиши цифру 1

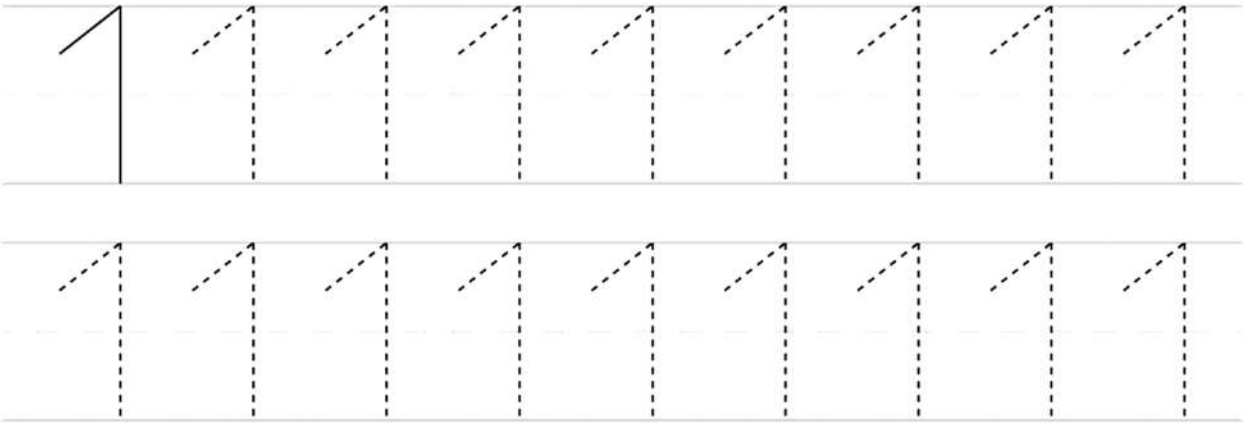

Сосчитай и впиши
сколько цифр 1

1 - ☐

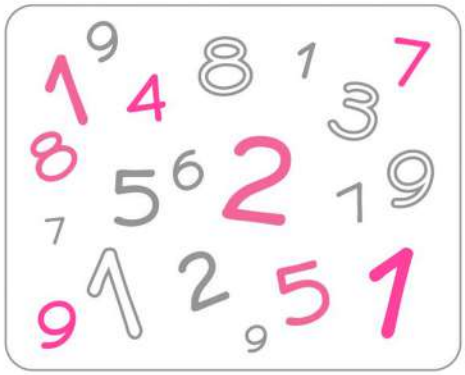

Найди и раскрась цифру 1

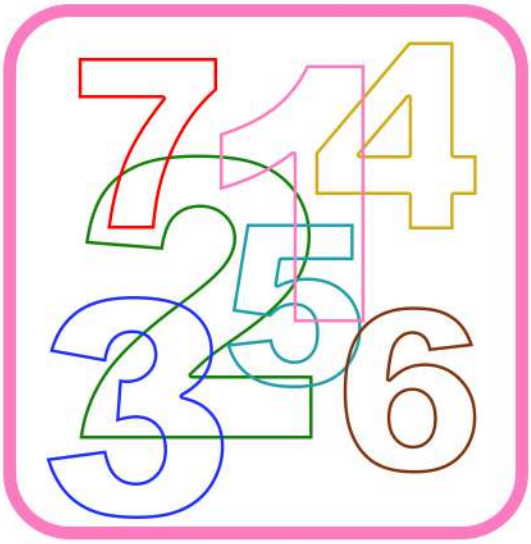

Закрась 1 осьминога

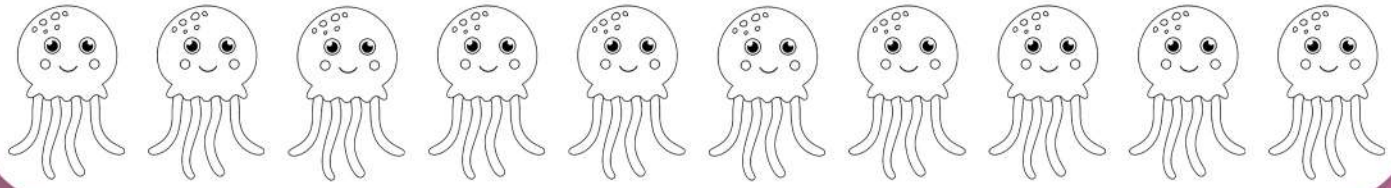

ДВА

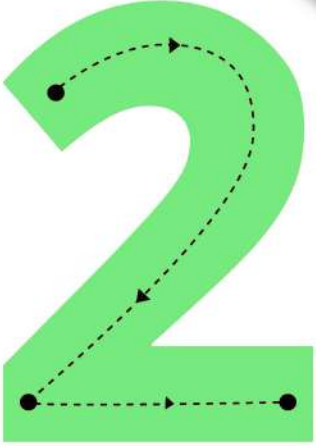

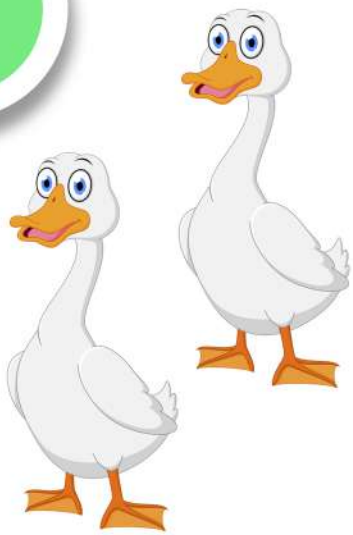

А вот это цифра два.
Полюбуйтесь, какова:
Выгибает двойка шею,
Волочится хвост за нею.

Напиши цифру 2

2 2 2 2 2 2 2 2

2 2 2 2 2 2 2 2

Заштрихуй 2 кружочка

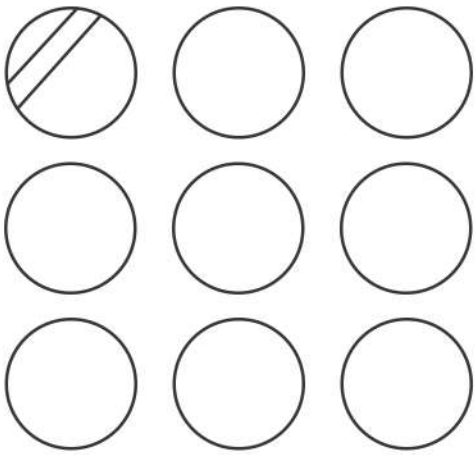

Найди картинку с 2 предметами

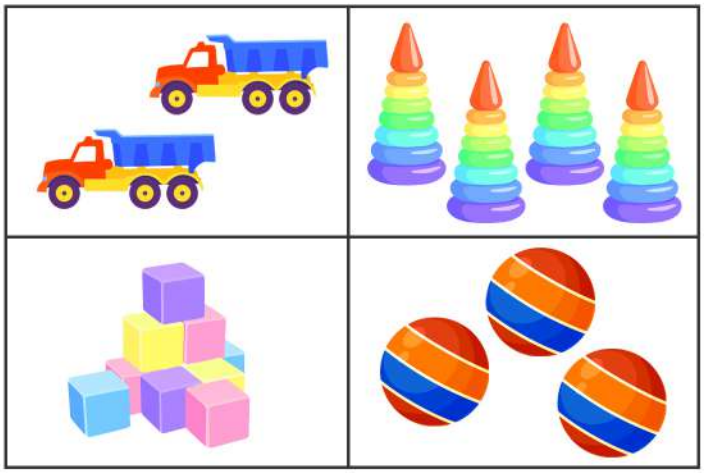

Впиши пропущенную цифру

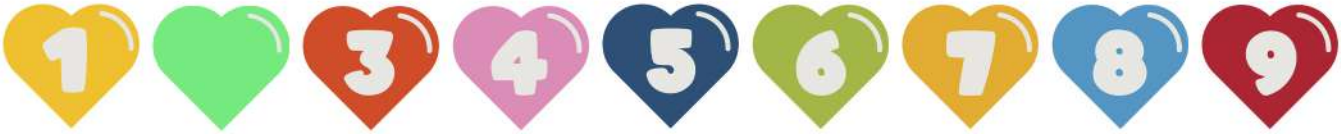

ТРИ

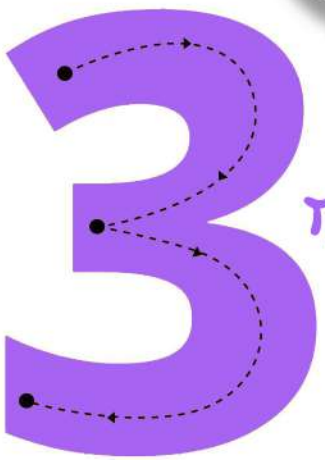

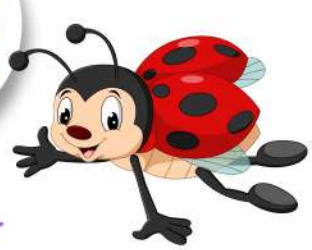

А за двойкой – посмотри-

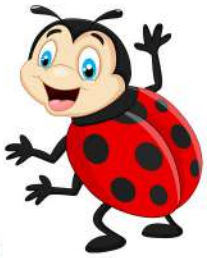

Выступает цифра три.
Тройка — третий из значков-
Состоит из двух крючков.

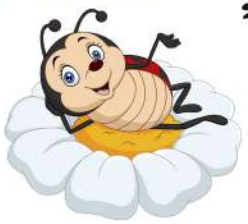

Напиши цифру 3

3 3 3 3 3 3 3 3 3 3

3 3 3 3 3 3 3 3 3 3

Найди кубик с цифрой 3

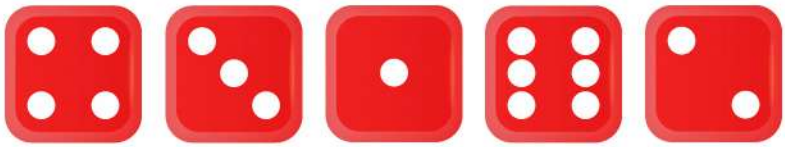

Раскрась 3 шарика

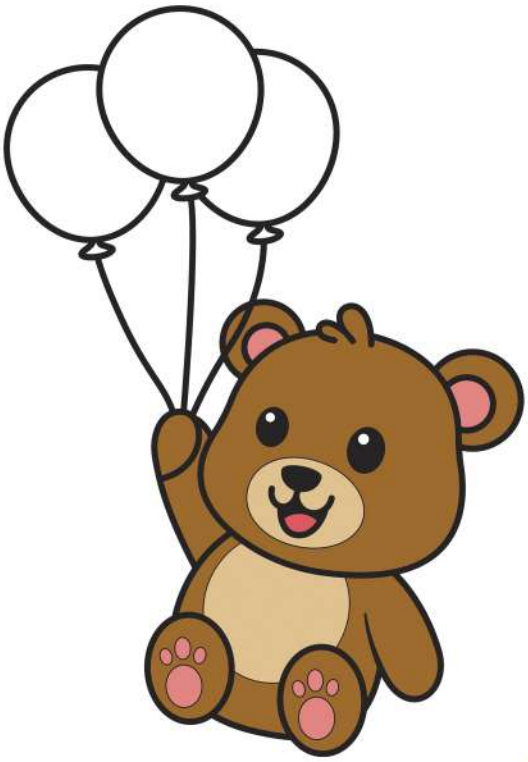

Найди 3 одинаковые бабочки

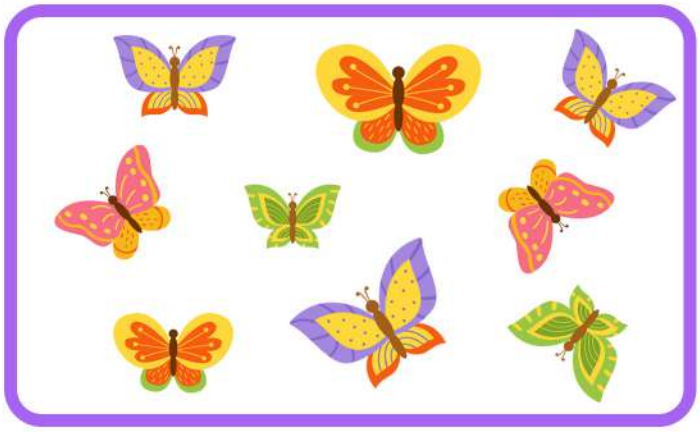

ЧЕТЫРЕ

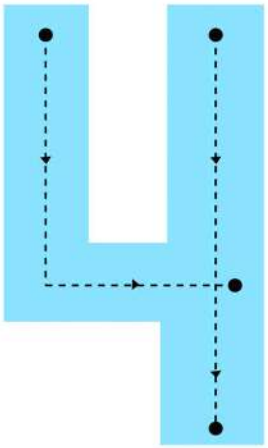

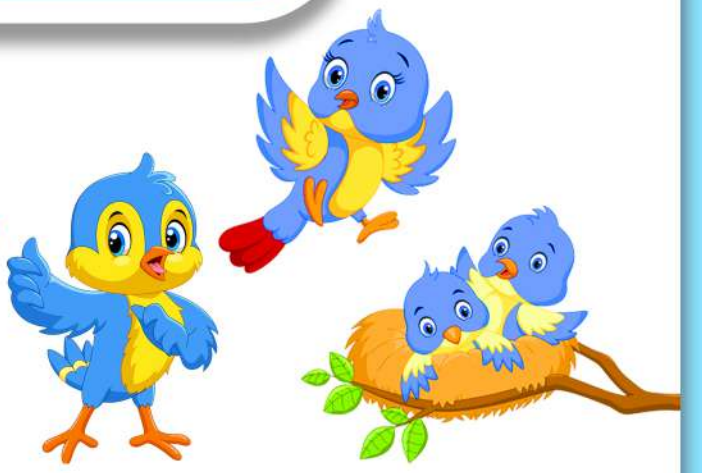

За тремя
идут четыре,
Острый локоть
оттопыря.

Напиши цифру 4

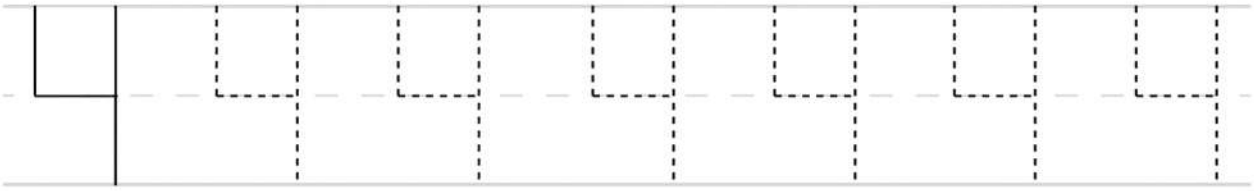

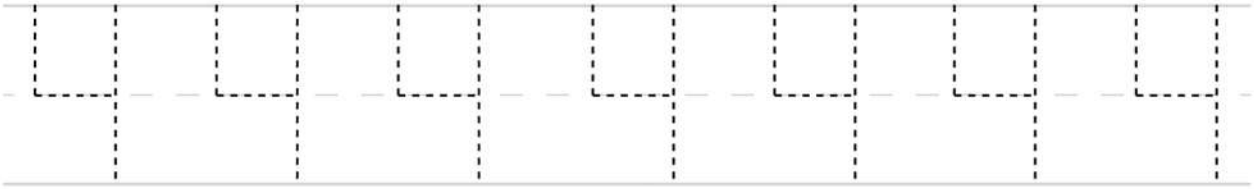

Найди и сосчитай цифру 4

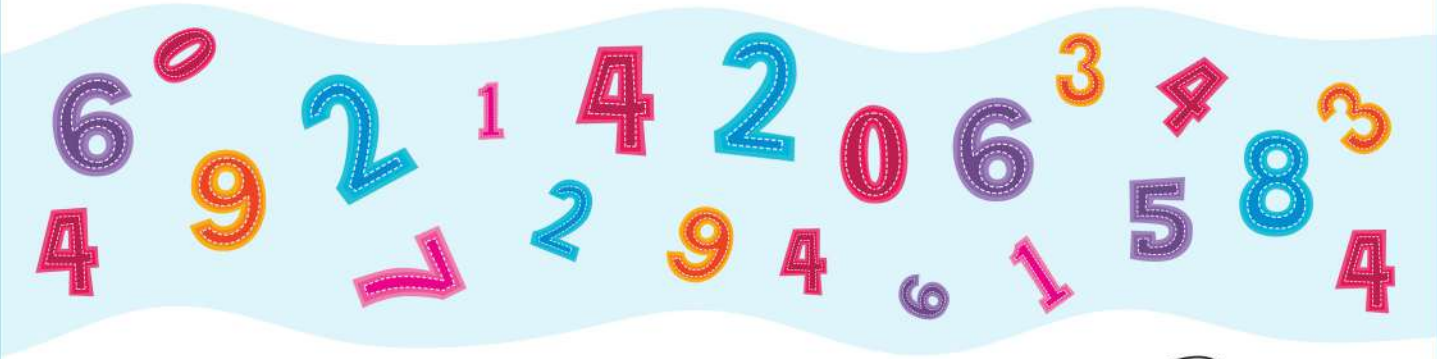

Закрась 4 квадрата

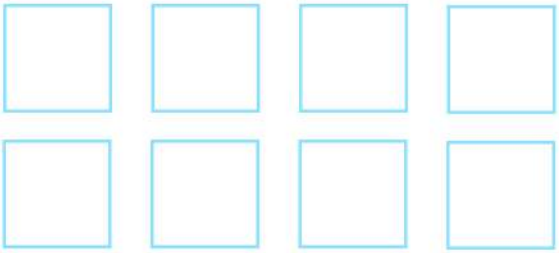

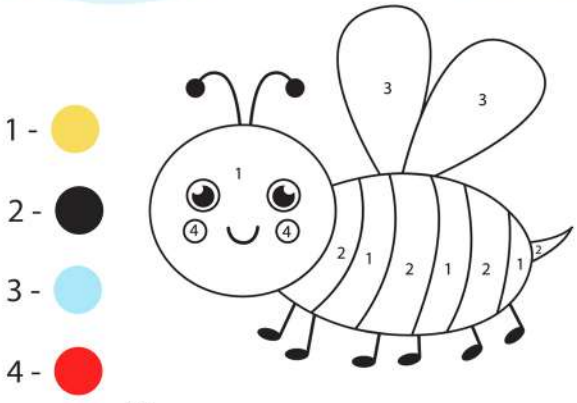

Раскрась пчелку

ПЯТЬ

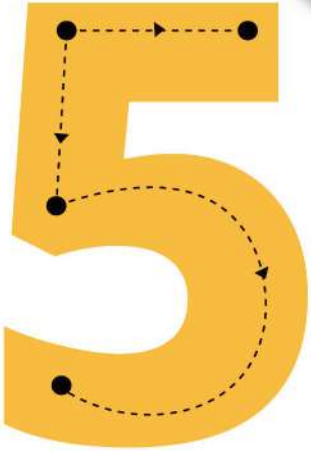

А потом пошла плясать
По бумаге цифра пять.
Руку вправо протянула,
Ножку круто изогнула.

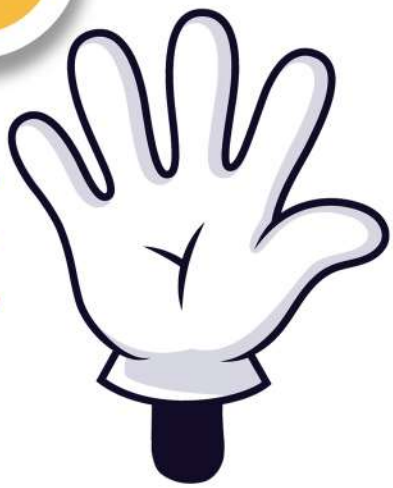

Напиши цифру 5

5 5 5 5 5 5 5 5

5 5 5 5 5 5 5 5

Раскрась ту фигуру, которой 5 штук

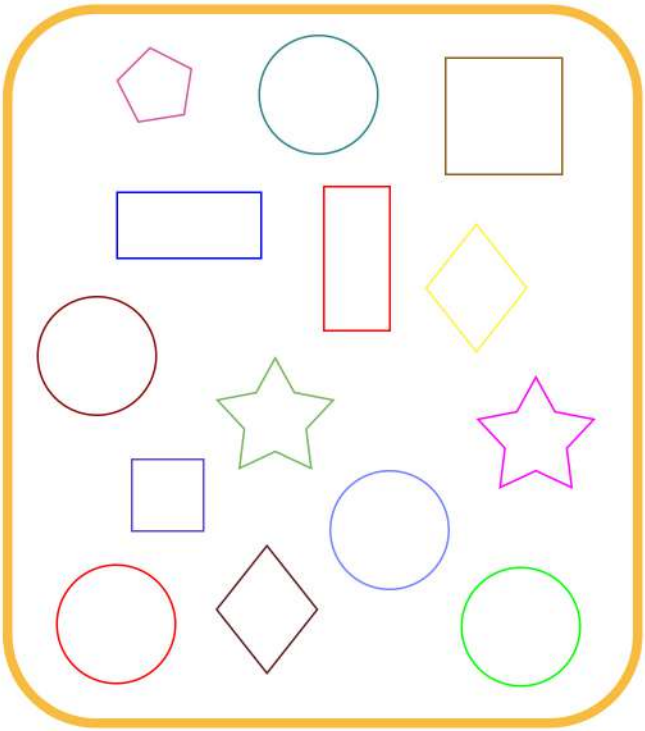

Нарисуй 5 пятнышек божьей коровке

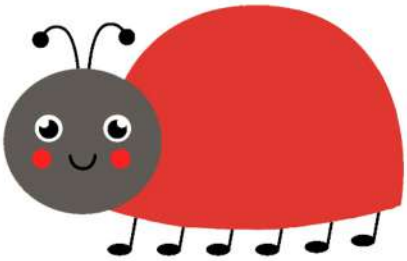

Найди ошибку

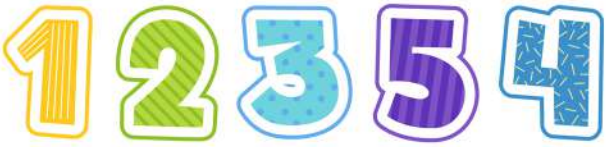

ШЕСТЬ

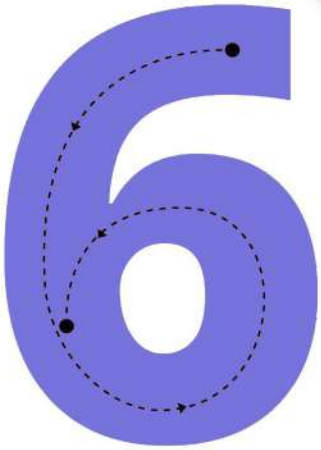

Цифра шесть —
дверной замочек:
Сверху крюк,
внизу кружочек.

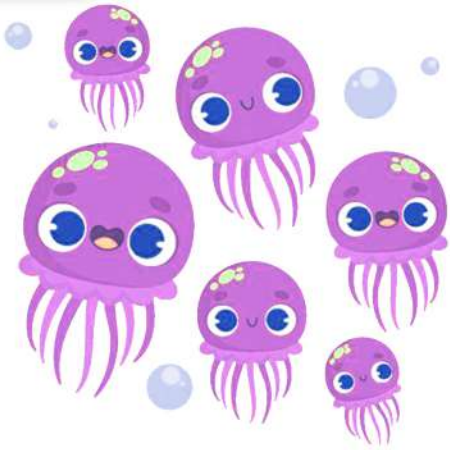

Напиши цифру 6

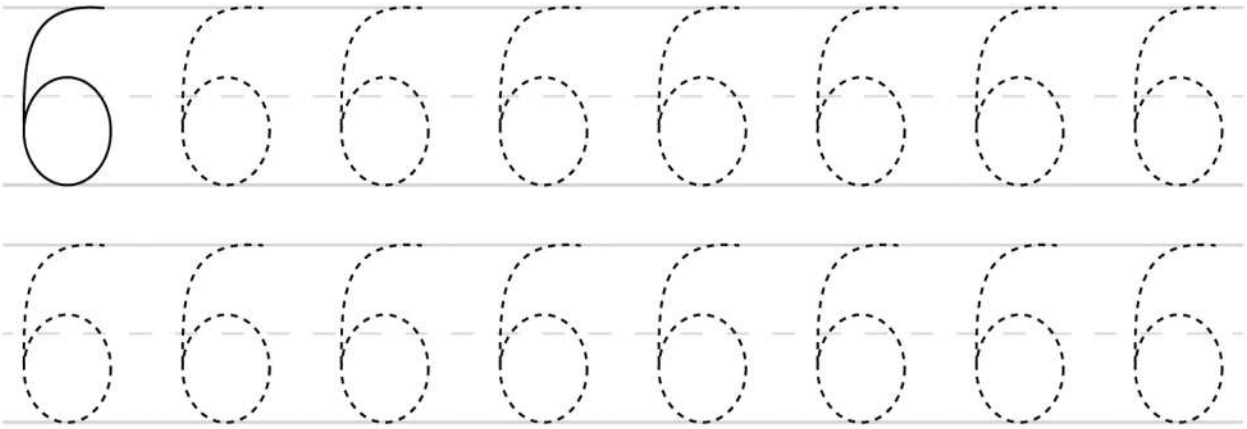

Сосчитай сколько кубиков

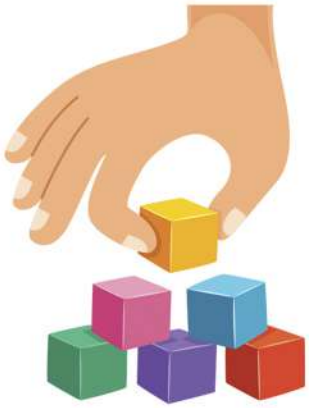

Найди и раскрась цифру 6

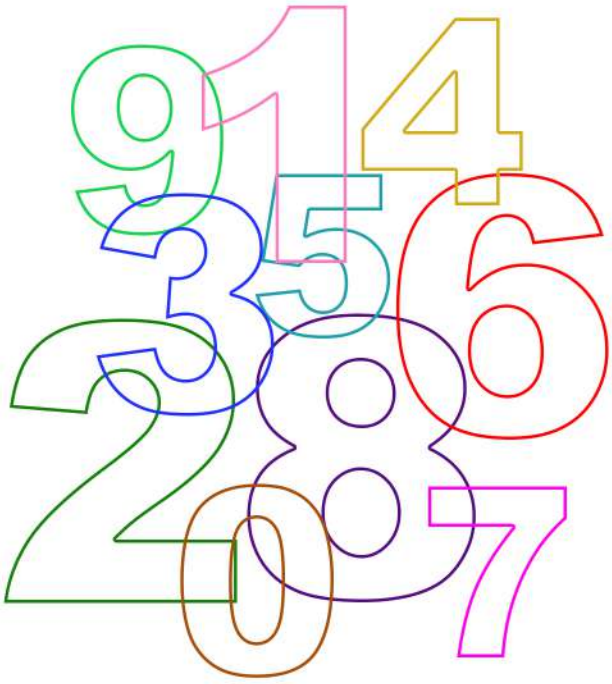

Раскрась 6 облачков

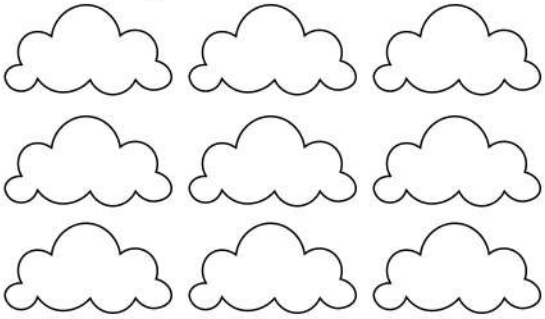

СЕМЬ

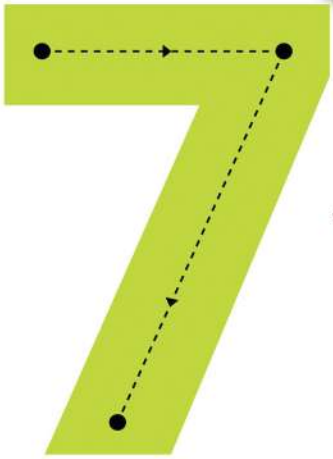

Вот семерка – кочерга.
У нее одна нога.

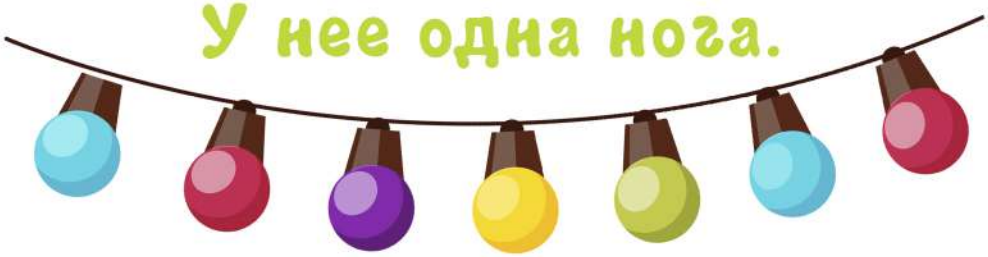

Напиши цифру 7

Найди 7 одинаковых пончиков

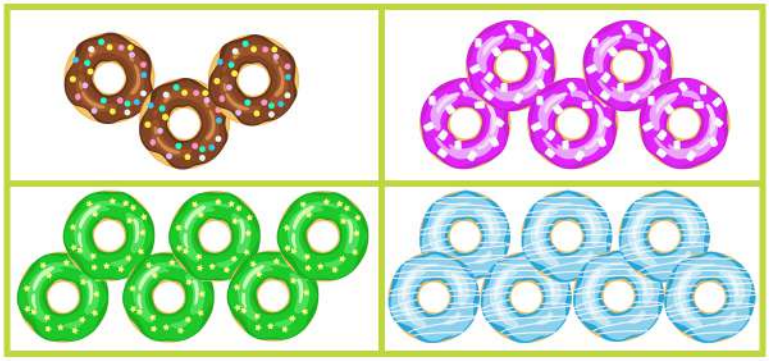

Найди и раскрась звездочку с цифрой 7

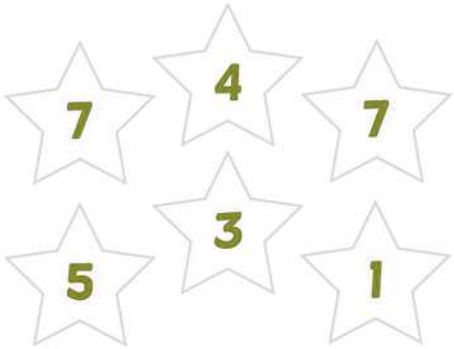

Дорисуй кружочки, чтобы их получилось 7

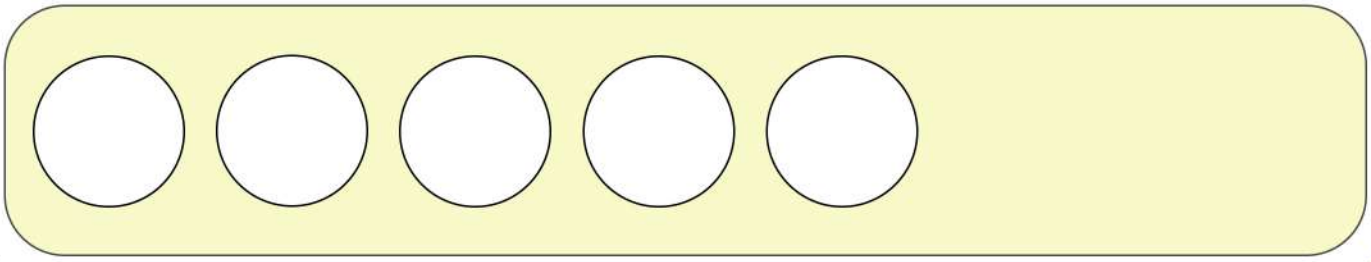

ВОСЕМЬ

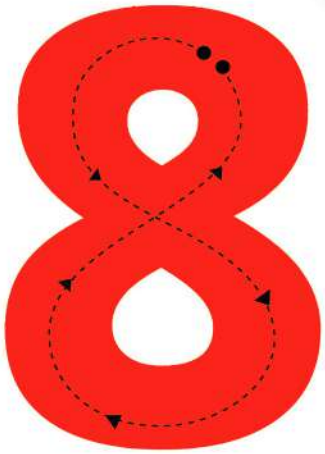

У восьмерки два кольца
Без начала и конца.

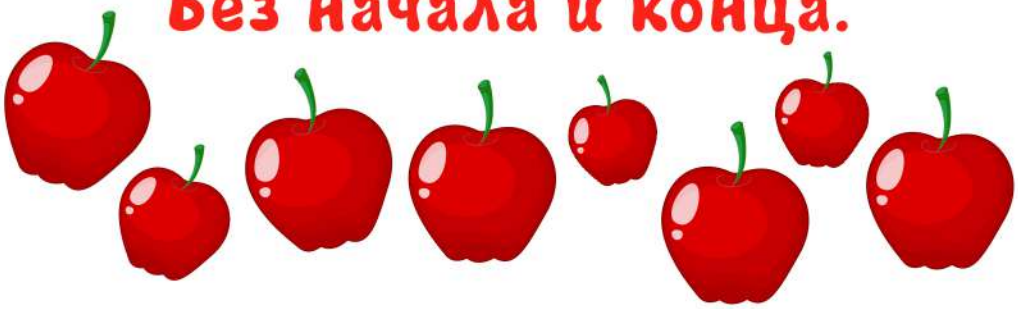

Напиши цифру 8

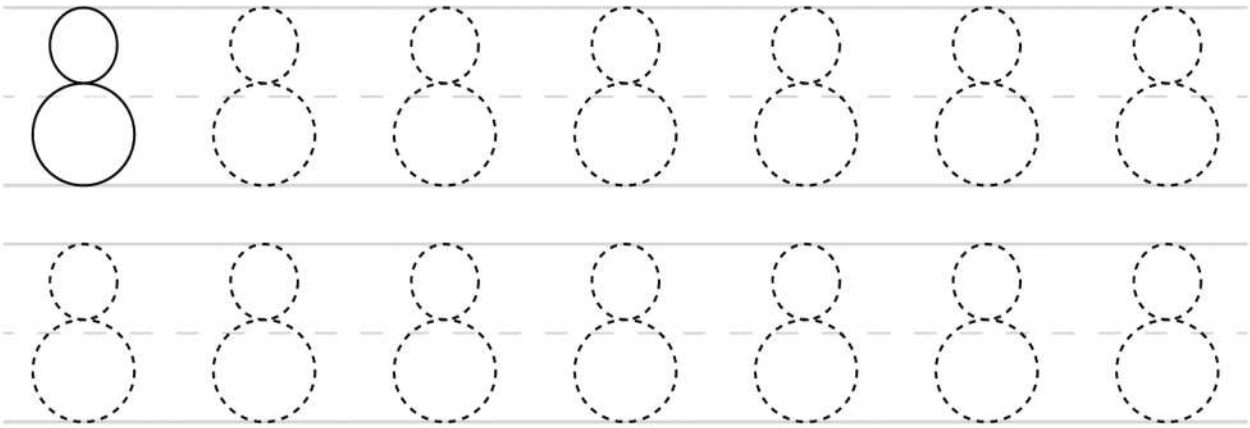

Найди дом с 8 окнами

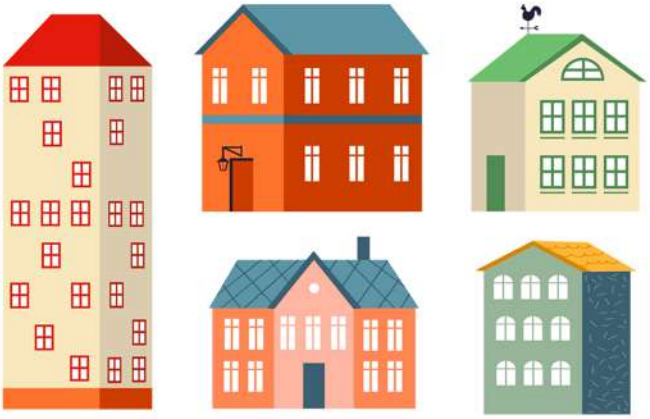

Найди и обведи
все цифры 8

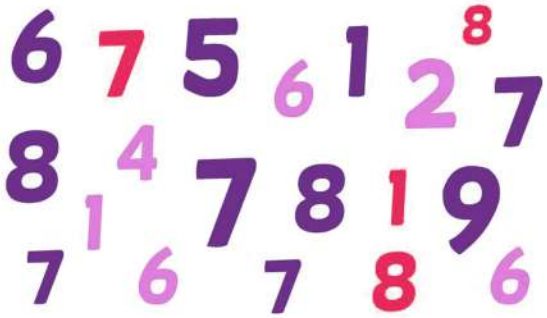

Раскрась поезд и 8 вагонов

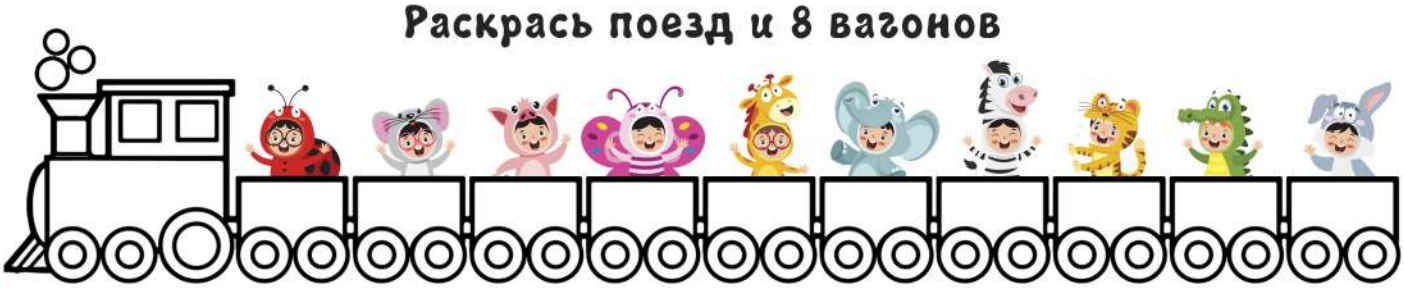

ДЕВЯТЬ

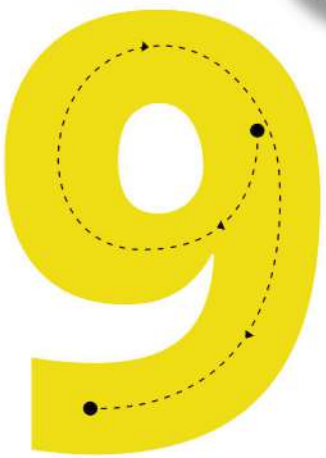

Цифра девять иль девятка,
Цирковая акробатка:
Если на голову встанет,
Цифрой шесть девятка станет.

Напиши цифру 9

9 9 9 9 9 9 9 9

9 9 9 9 9 9 9 9

Впиши пропущенные цифры

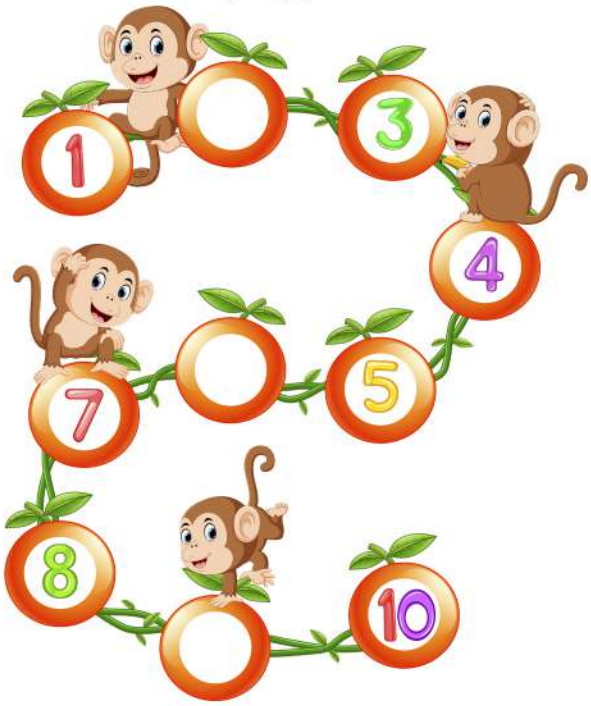

Раскрась столько карандашей, чтобы получилось 9

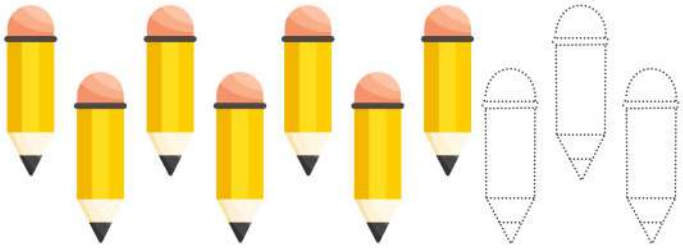

Найди и раскрась цифру 9

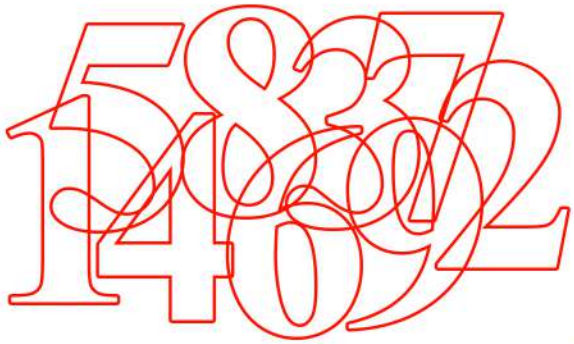

ДЕСЯТЬ

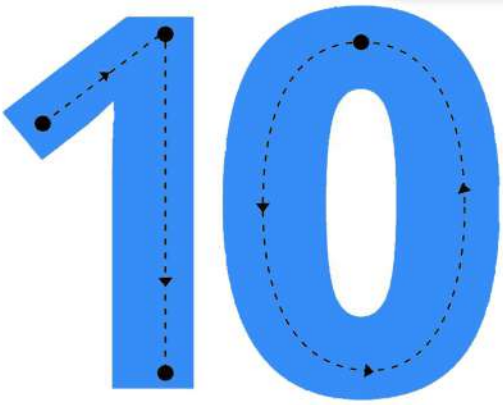

Колик, стань за единицей,
За своей родной сестрицей.
Только так, когда вы вместе,
Называть вас будут 10.

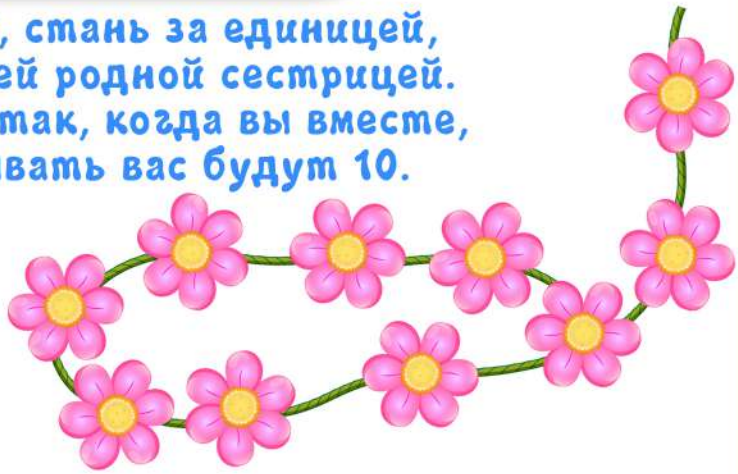

Напиши цифру 10

10 10 10 10 10

10 10 10 10 10

Сосчитай сколько пальцев на руках

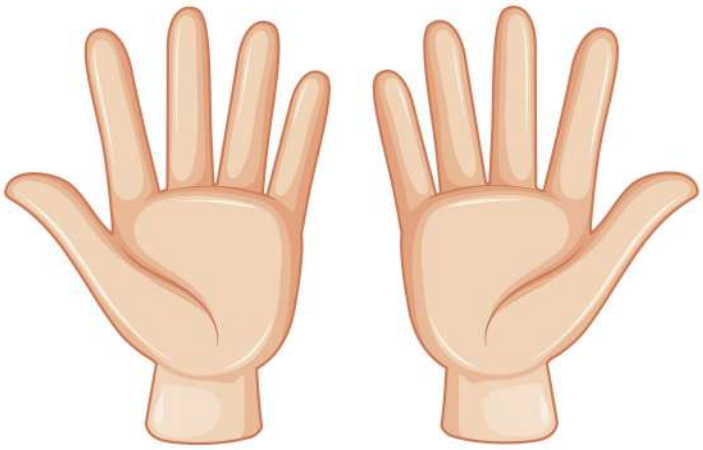

Впиши цифры, из которых состоит число 10

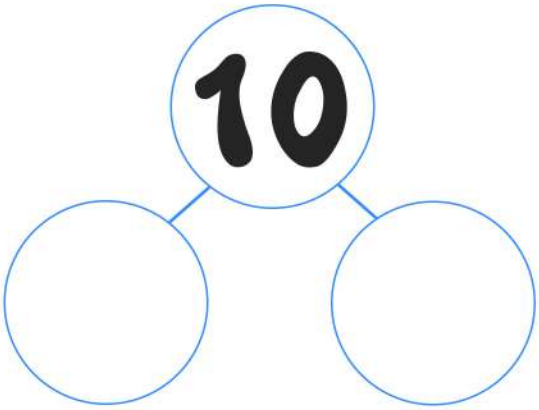

Сосчитай яблоки и обведи цифры

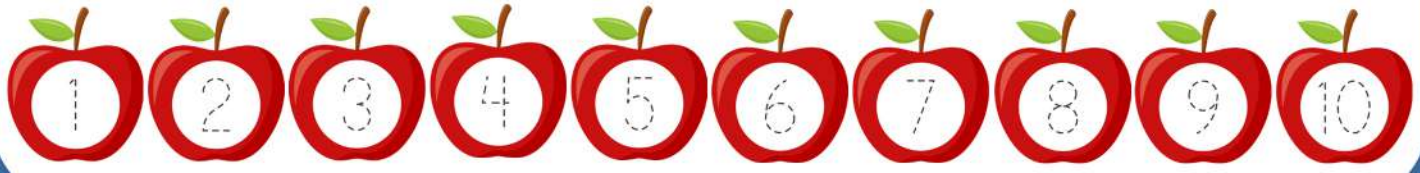

Задание 1

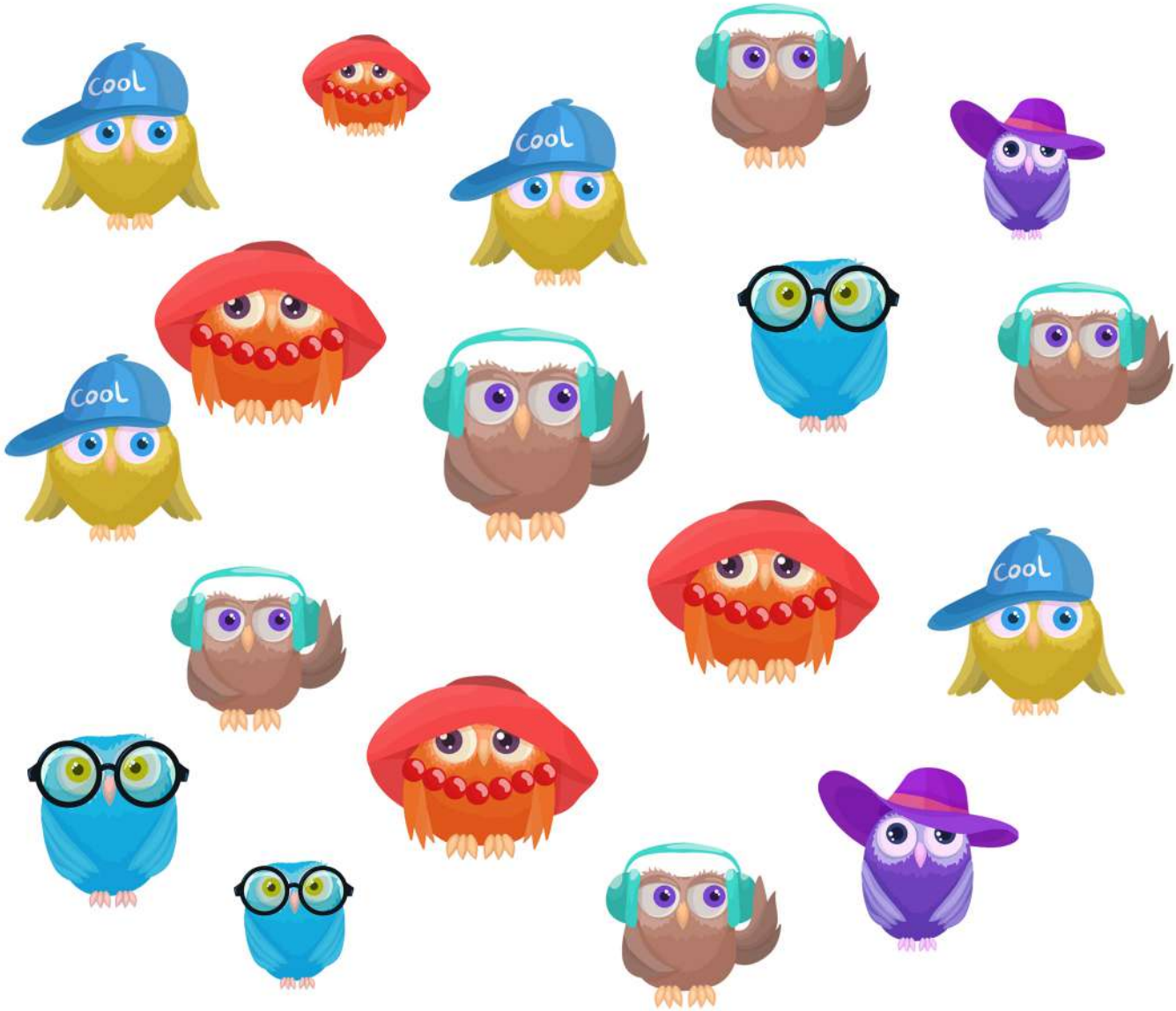

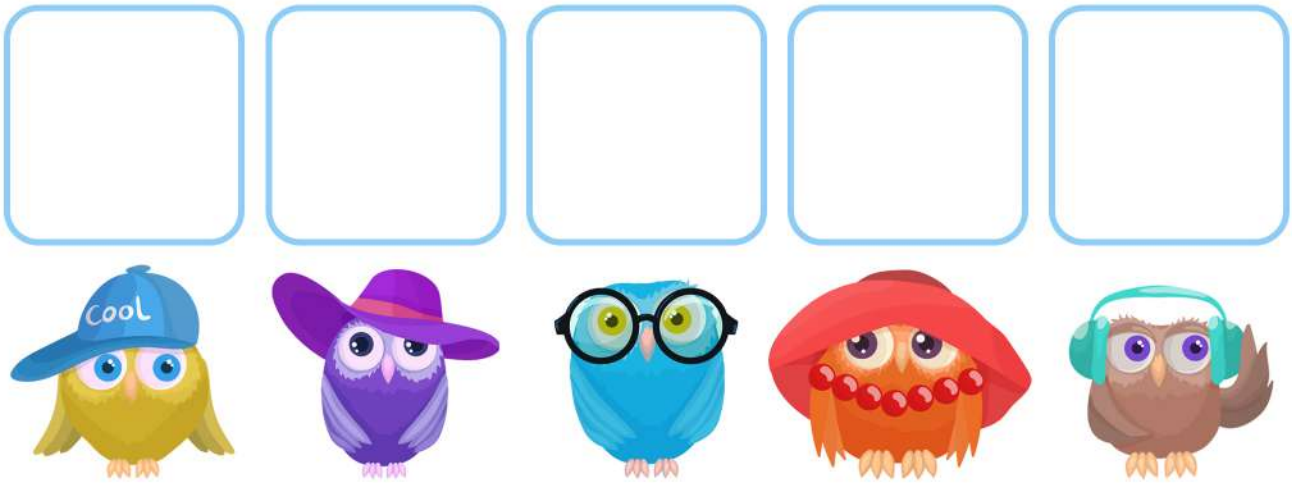

Сосчитай совушек и впиши их количество

Задание 2

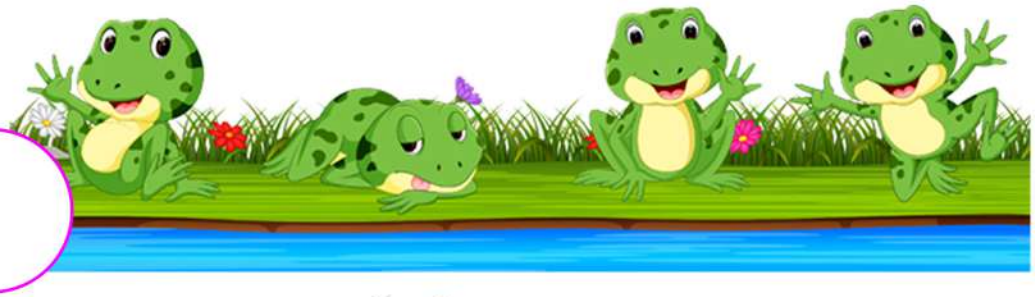

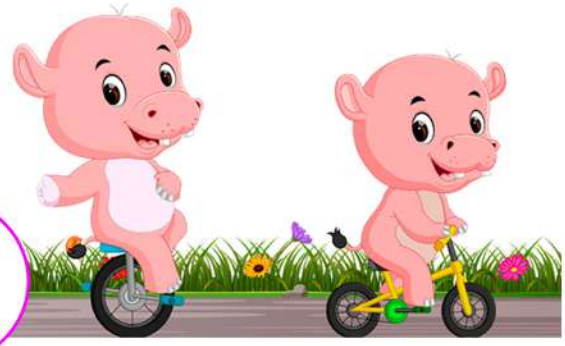

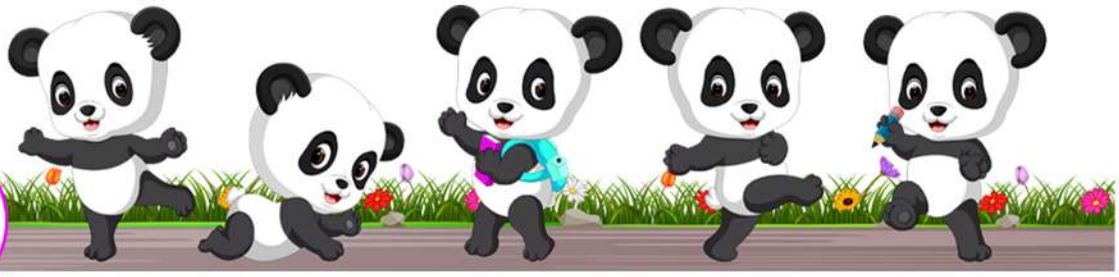

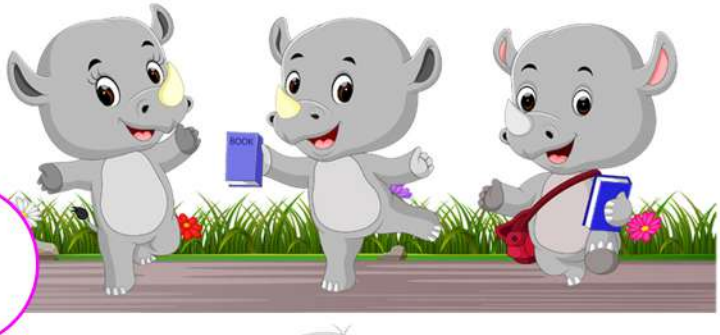

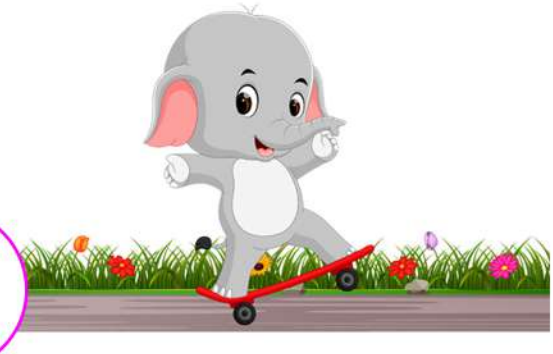

Сосчитай животных и впиши цифру в кружок.

Задание 3

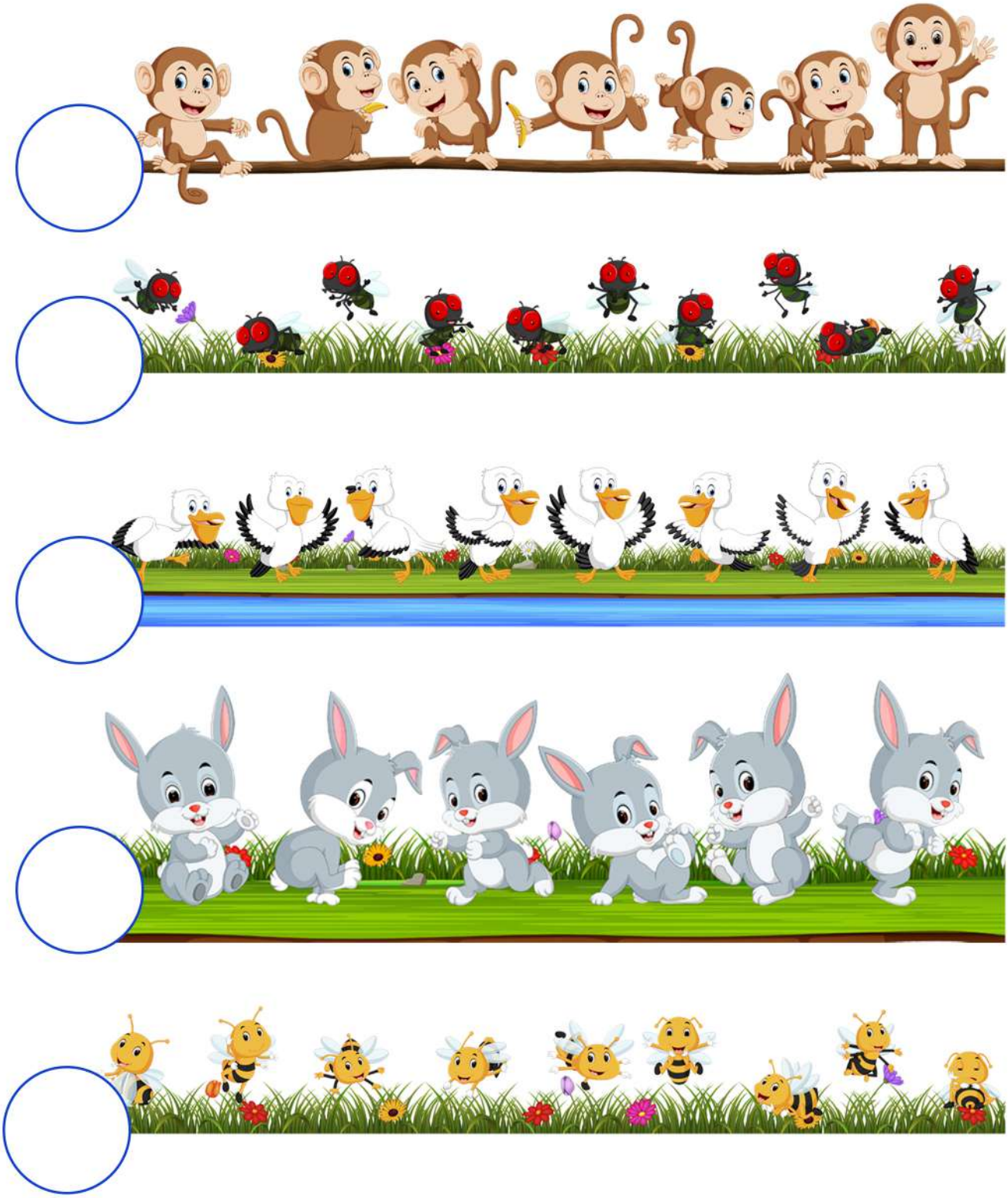

Сосчитай животных и впиши цифру в кружок.

Задание 4

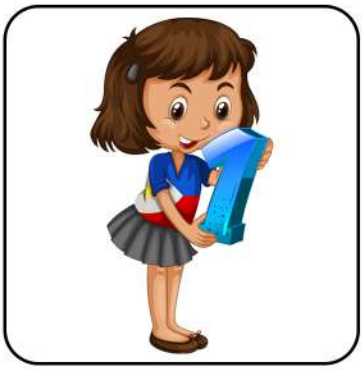

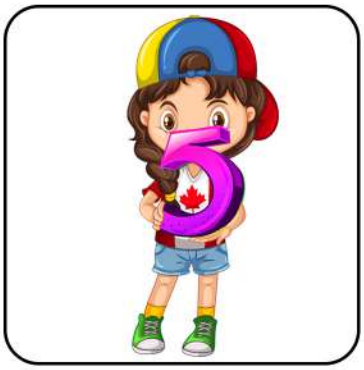

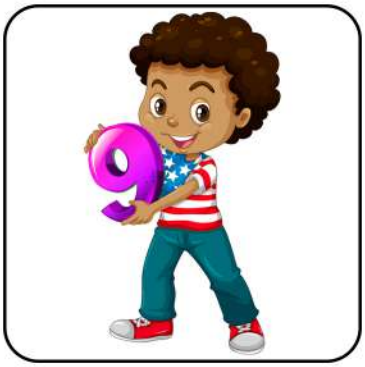

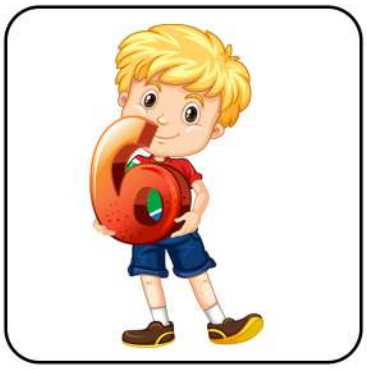

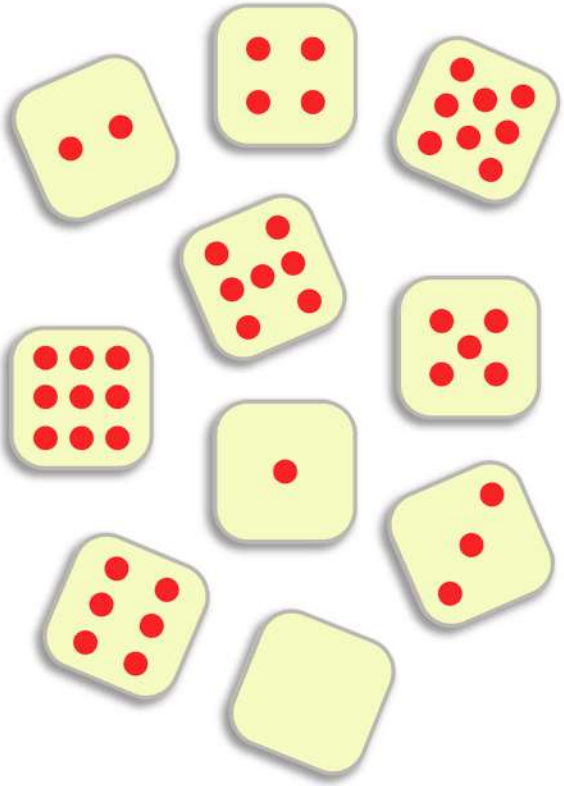

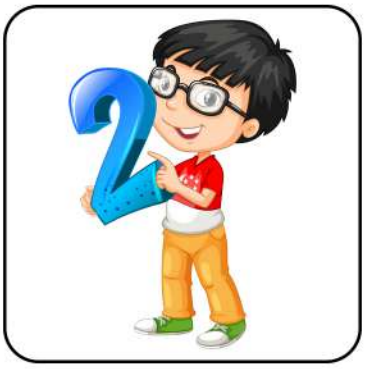

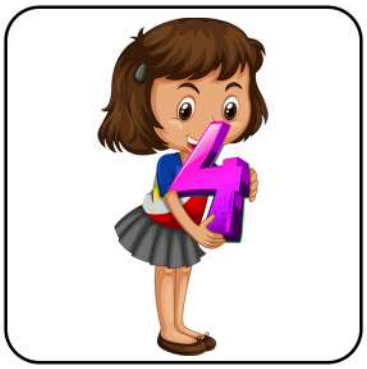

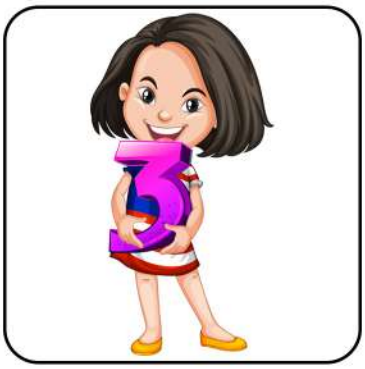

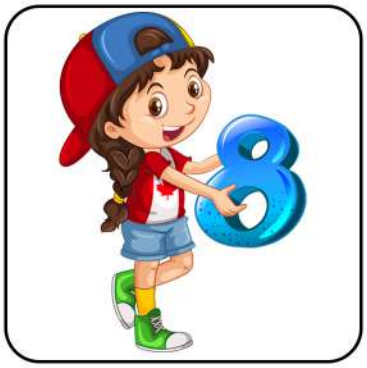

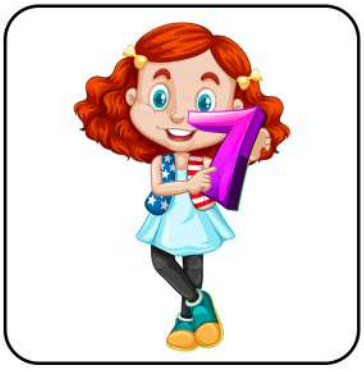

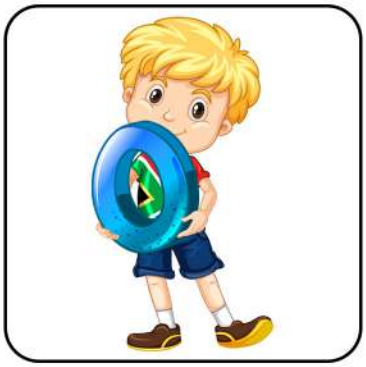

**Соедини линиями цифру с кубиком,
у которого такое же количество точек.**

Задание 5

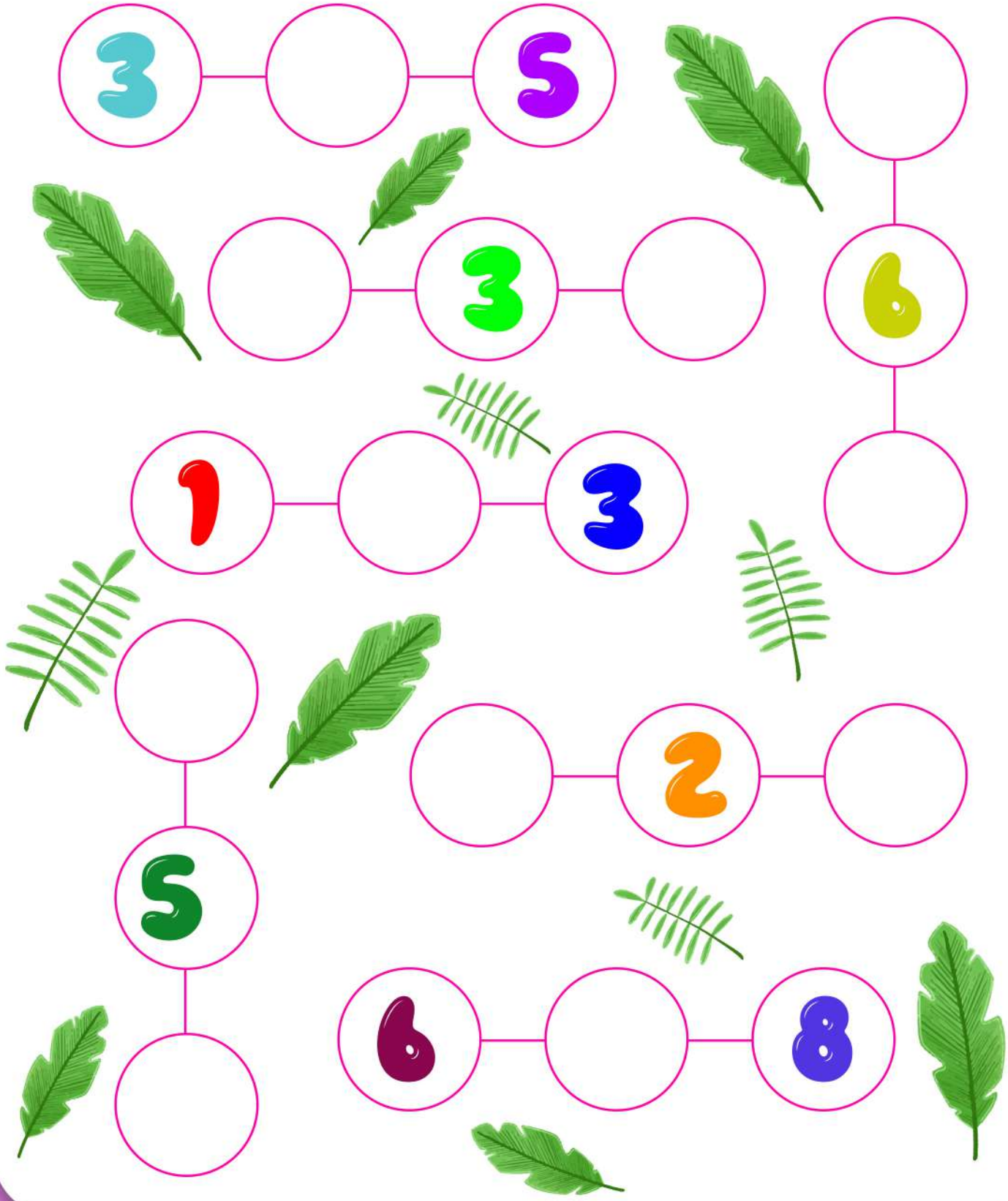

Допиши числа-соседи.
Сосчитай листочки.

Задание 6

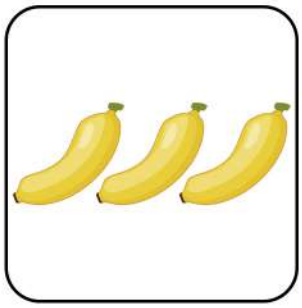

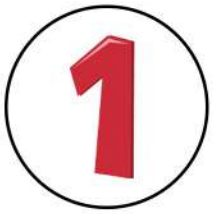

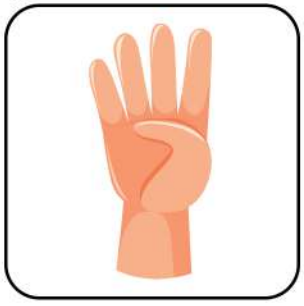

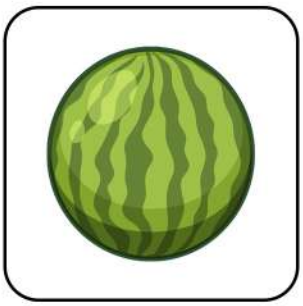

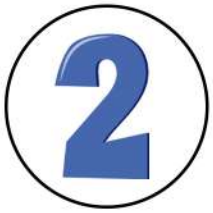

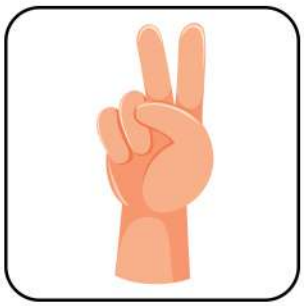

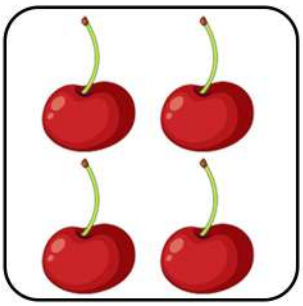

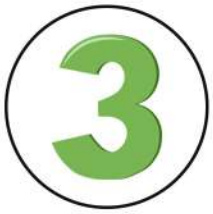

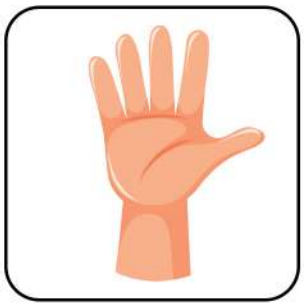

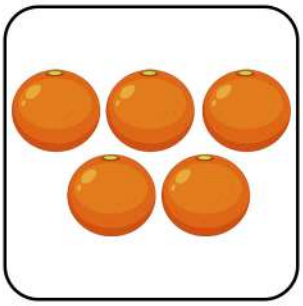

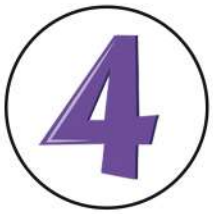

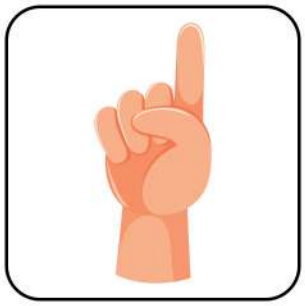

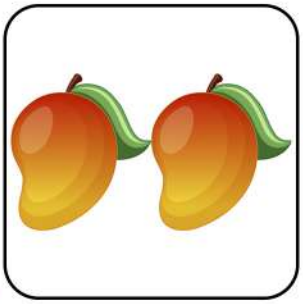

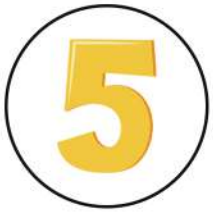

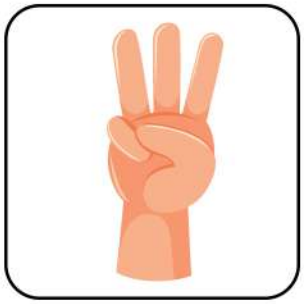

Проведи линии от рамок с числами к рамкам с таким же количеством предметов и пальцев на руке.

Задание 7

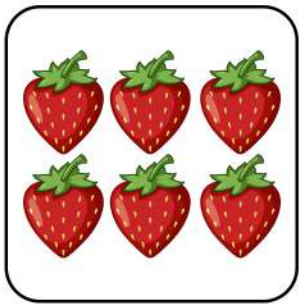

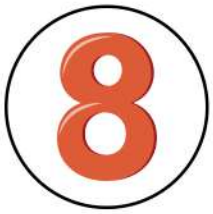

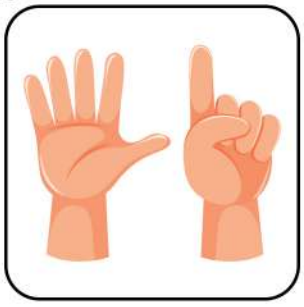

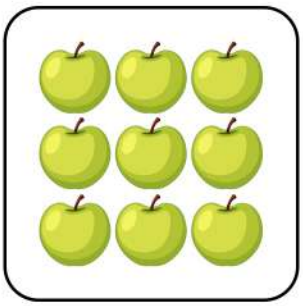

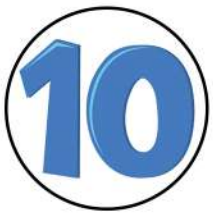

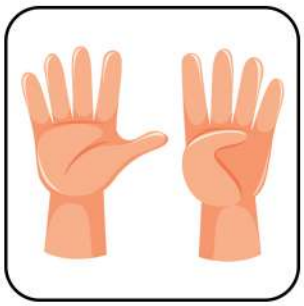

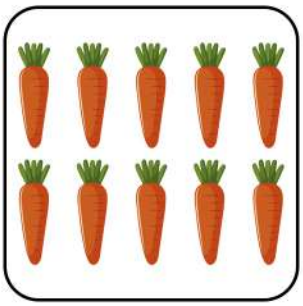

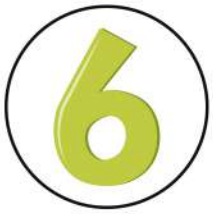

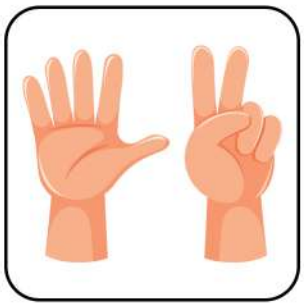

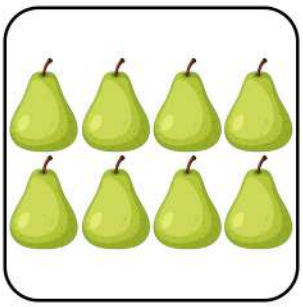

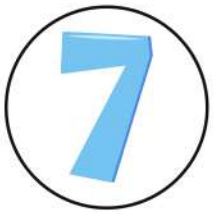

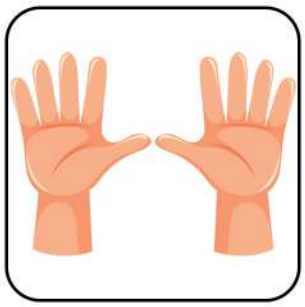

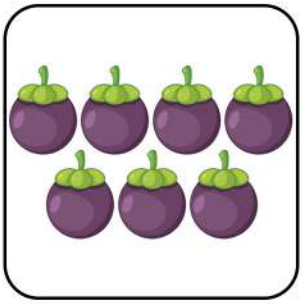

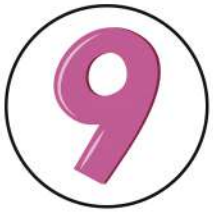

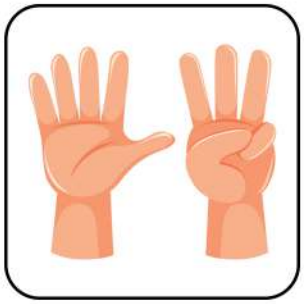

Проведи линии от рамок с числами к рамкам с таким же количеством предметов и пальцев на руках.

Впиши пропущенные цифры

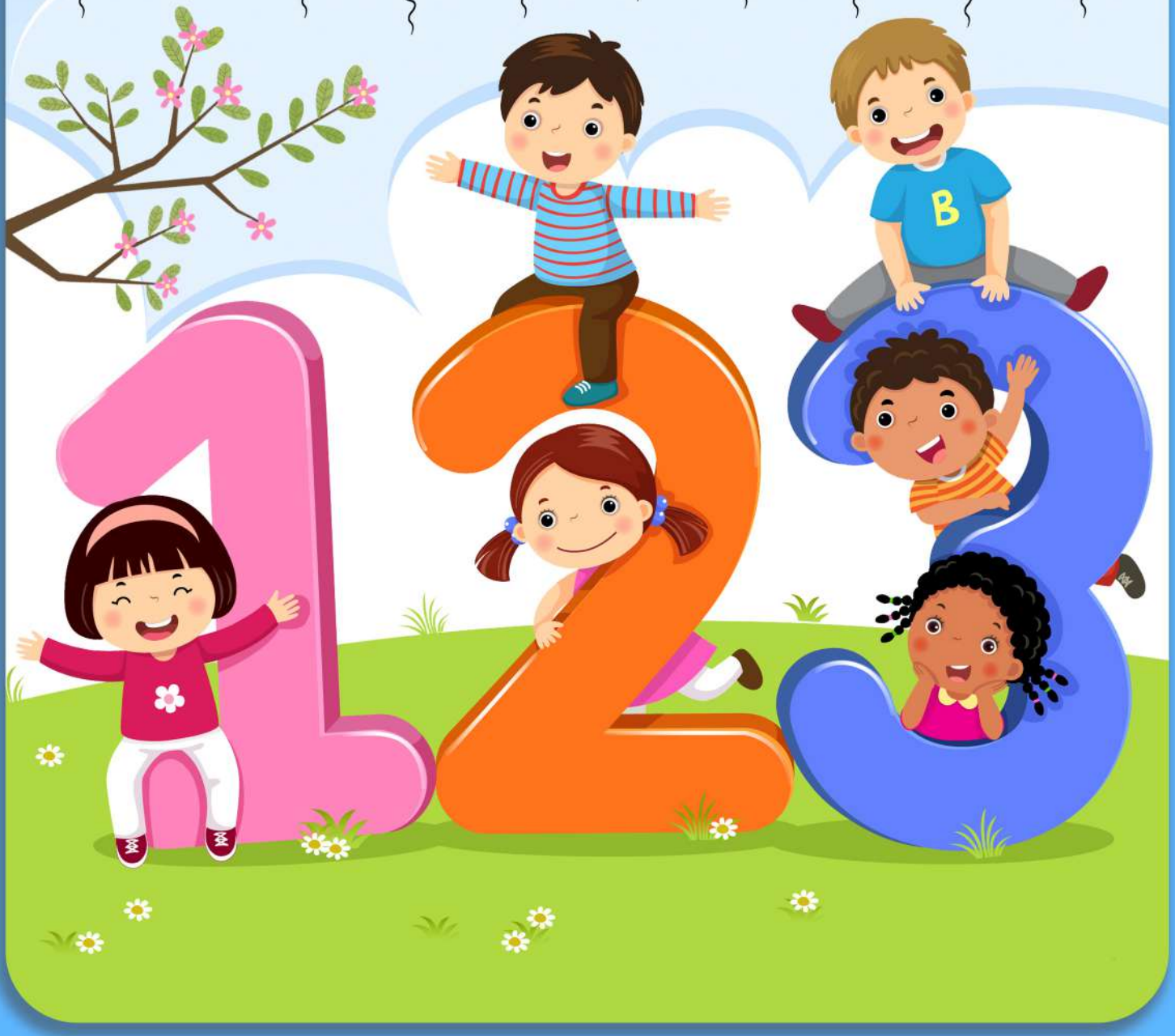

1 ... 3 4 ... ... 7 ... 9 ...